இவ்வெண்களைக் குறைந்ததில் இருந்து கூடியது வரை ஒழுங்கில் எழுதுங்கள்.

31,	29,	30	....
22,	42,	32	....
30,	50,	40	....
47,	37,	57	....
75,	45,	60	....

வெற்றிடங்களை நிரப்புங்கள்.

	கொத்துகளின் எண்ணிக்கை	பூக்களின் எண்ணிக்கை
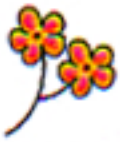	1	2
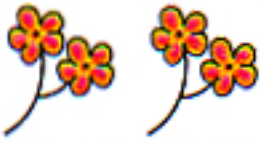	2	4
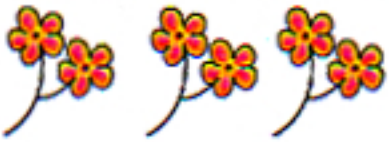	3	.....
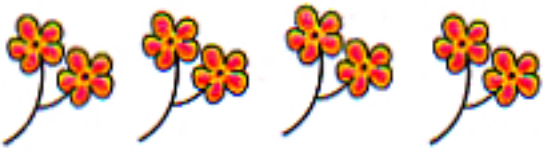	.....	.....
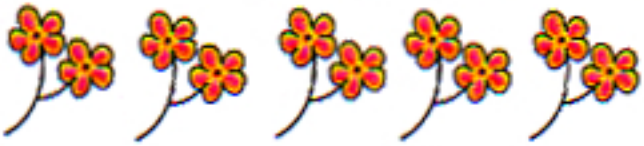	.....	.....
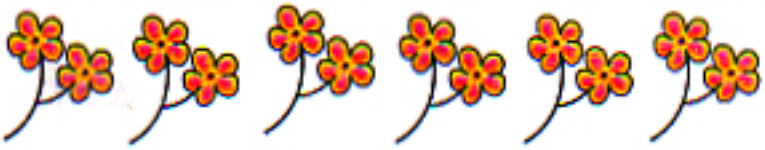	.....	.....
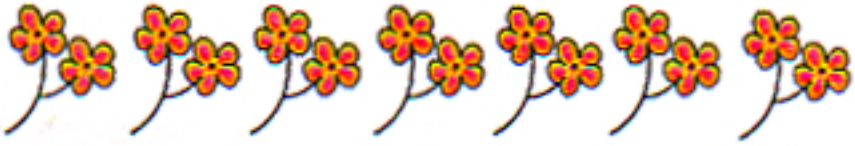	.....	.....
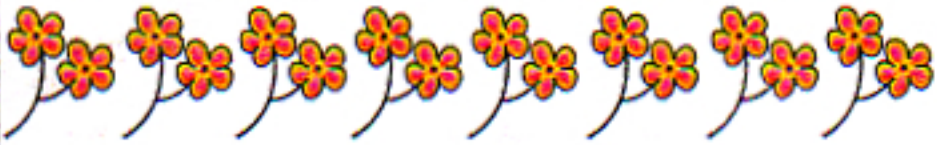	.....	.....

பொருத்தமான எண்ணை வெற்றுக் கூட்டினுள் எழுதுங்கள்.

	கட்டங்களின் எண்ணிக்கை		புள்ளிகளின் எண்ணிக்கை
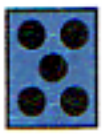	1		5
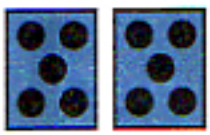	2		10
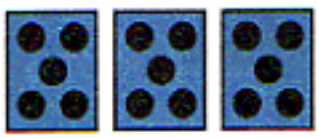	3		------
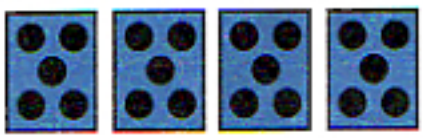	------		------
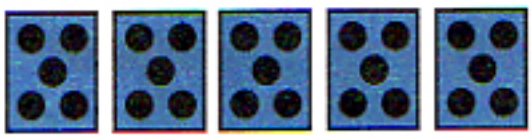	------		------
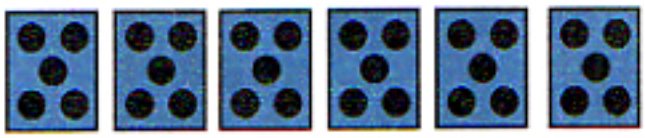	------		------
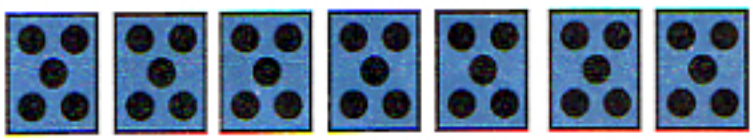	------		------
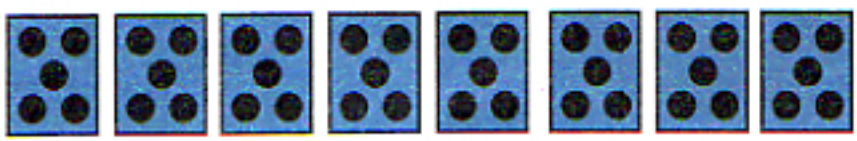	------		------

பொருத்தமான எண்ணை வெற்றுக் கூட்டினுள் எழுதுங்கள்.

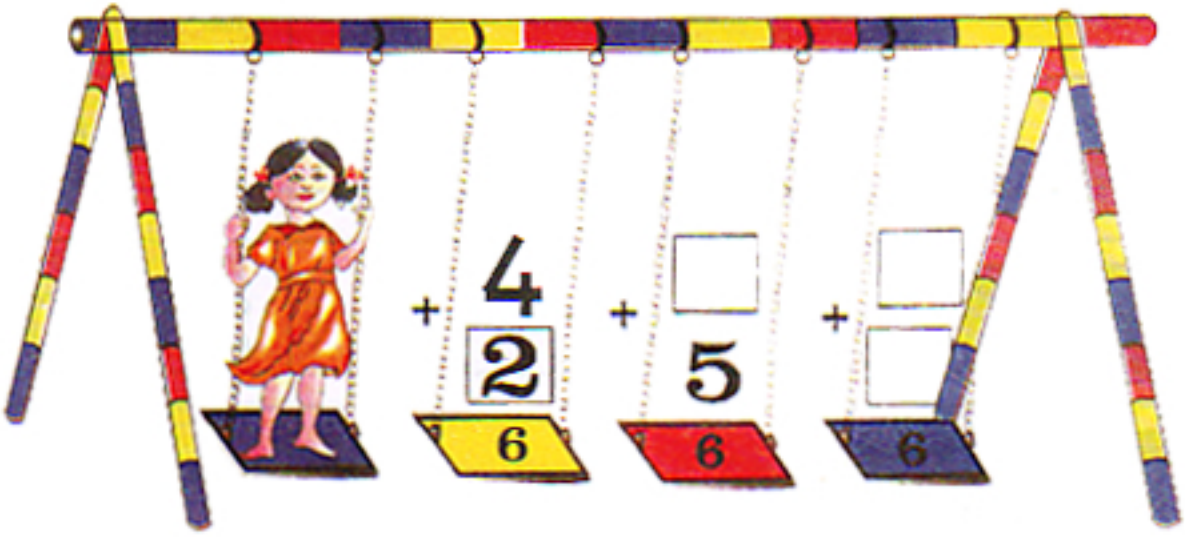

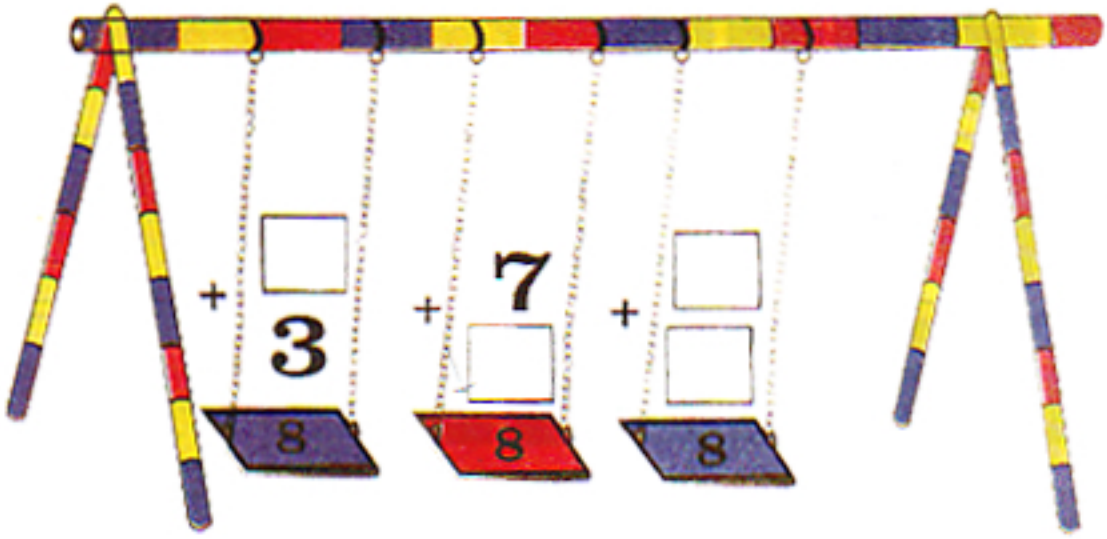

பொருத்தமான எண்ணை வெற்றுக் கூட்டினுள் எழுதுங்கள்.

பதினாறு 16

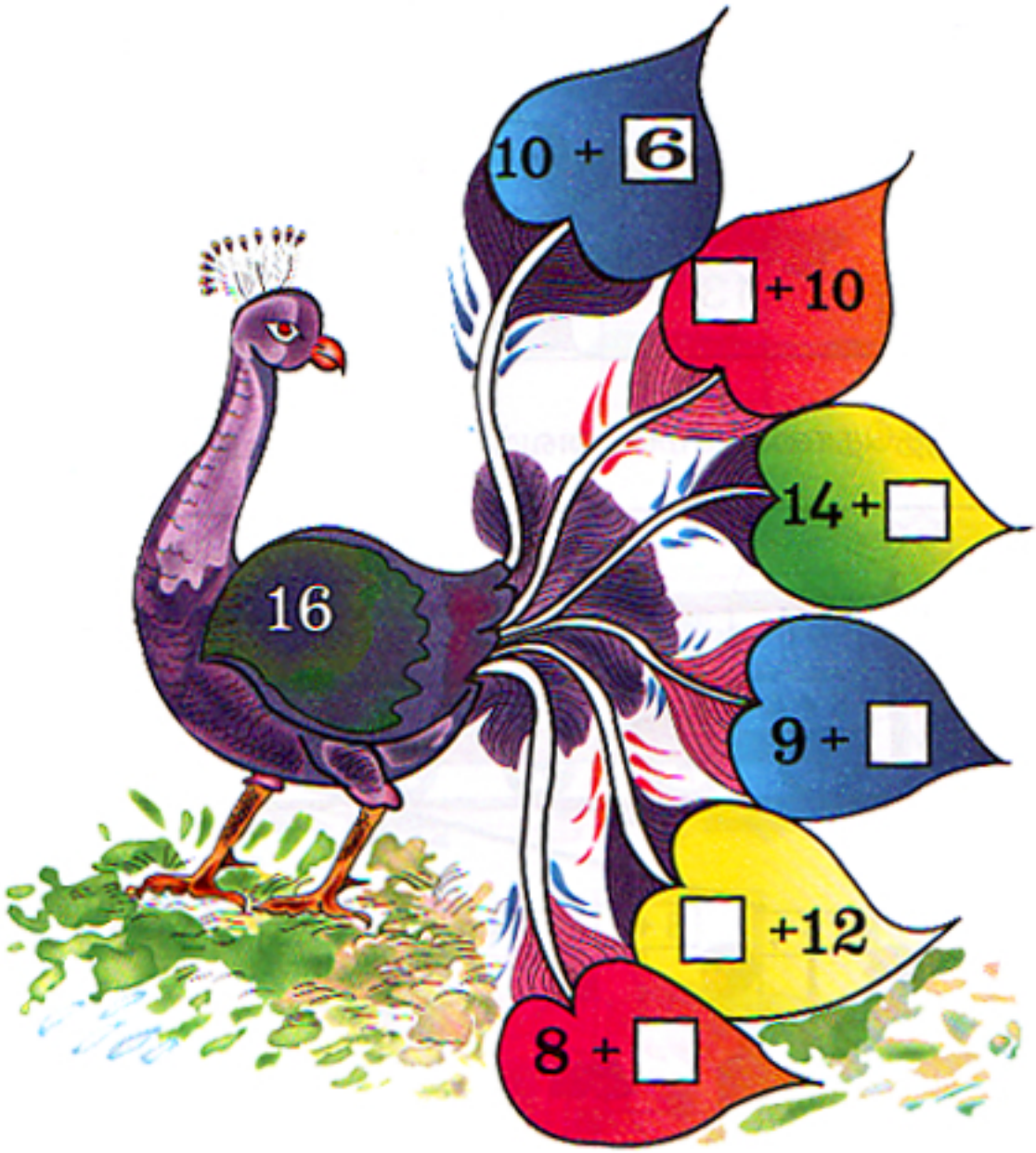